1 次の $\square$ に当てはまる数を求めなさい。

(1) $\dfrac{1}{1\times2\times3}+\dfrac{1}{2\times3\times4}+\dfrac{1}{3\times4\times5}+\dfrac{1}{4\times5\times6}+\dfrac{1}{5\times6\times7}=\square$

(2) $\{1.001+(1.2\times1.2\times1.2+0.001)\}\div0.91-(10-0.01)\div3.7=\square$

(3) $\dfrac{2}{13}\times\left(\square-\dfrac{4}{5}\right)\div\dfrac{1}{2}\div\dfrac{2}{3}=2\dfrac{2}{5}$

(4) $73\times5+1\div(4+1\div8)$ を計算し，小数第3位を四捨五入した値は $\square$ です。

計算用紙

2 次の各問いに答えなさい。

(1) あるお店で，

ハンバーガー１個 350 円，ジュース１杯(ぱい) 100 円，フライドポテト１個 200 円

で販売(はんばい)していますが，セットメニューとして

Ａセット（ハンバーガー１個とジュース１杯）	420 円
Ｂセット（ハンバーガー１個とジュース１杯とフライドポテト１個）	600 円

でも販売しています。このお店で，ハンバーガー８個とジュース９杯とフライドポテト６個を購入(こうにゅう)するとき，最も安く購入するときの値段は，１つずつ単品で購入するときよりいくら安いか求めなさい。ただし，消費税は考えないものとします。

(2)

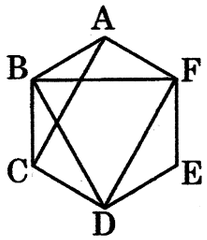

正六角形 ABCDEF があります。このとき，三角形 BDF の面積は四角形 ACDF の面積の何倍になるか求めなさい。

(3) Ａ小学校，Ｂ小学校，Ｃ小学校の３校で共通の試験を４教科行い，その結果は次の表のとおりになりました。

小学校	人数（人）	国語平均点	算数平均点	社会平均点	理科平均点
A	150	8	7	9	7
B	100	7	［ア］	8	8
C	200	8	7	7	8

３つの小学校全員の４教科合計の平均点が 30.6 点のとき，Ｂ小学校の算数の平均点［ア］を答えなさい。ただし，［ア］は整数になるとは限りません。もし，答えが整数にならない場合は小数で答えなさい。ただし，小数第３位までに割り切れない場合は小数第３位を四捨五入して，小数第２位まで答えなさい。

(4)

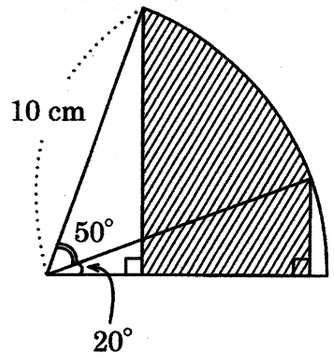

下図はおうぎ形と直角三角形を組み合わせた図形です。斜(しゃ)線部分の面積を求めなさい。ただし，円周率は 3.14 とし，小数第３位を四捨五入して小数第２位まで答えなさい。

(5) Ａさんの学校までの通学路の途中にＢさんとＣさんの家があります。Ａさんの家から学校まで 1200 m，Ｂさんの家から学校まで 700 m，Ｃさんの家から学校まで 70 m です。また，Ａさんの歩く速さは分速 60 m，Ｂさんの歩く速さは分速 75 m で，ともに一定の速さで歩きます。

Ａさんが７時 55 分に家を出発し学校に向かいました。このとき，Ｂさんが家を出発し，Ａさんと同じ通学路で学校に向かうとき，Ｃさんの家の前までの間にＡさんと出会うためには，Ｂさんは

［ア］時［イ］分［ウ］秒から［エ］時［オ］分［カ］秒の間

に家を出なければなりません。［ア］～［カ］に当てはまる数字を答えなさい。

3　H中学校の生徒にお菓子を配ることにしました。

(1)　何人かの生徒にチョコレートを配ることにしました。1人に5個ずつ配ろうとすると25個余ることがわかりました。そこで，1人に6個ずつ配ることにしましたが，生徒が4人増えたので13個足りなくなりました。最初にいた生徒の人数を求めなさい。

(2)　H中学校の2年生全員の人数は1年生全員の人数より7人多いことが分かっています。1，2年生全員にあめを配ることを考えました。1人に5個ずつ配ろうとすると，2年生全員には配ることができますが，1年生に配っている途中であめがなくなり，1人は3個しかもらえず，8人は全くもらえないことになります。また，1人に4個ずつ配ろうとすると61個余ることになります。このとき，次の各問いに答えなさい。

① あめの個数と1年生全員の人数を求めなさい。

② 1，2年生全員に加えて3年生のうちの何人かにもあめを配ることにしたので，あめを100個以上増やしました。1人に配るあめの個数を，3年生には2年生より1個多く，1年生には2年生より1個少なくすると，ちょうど全員にあめを配ることができました。あめを配った3年生の人数は1年生全員の人数の $\frac{1}{6}$ です。このとき，増やしたあめの個数として考えられる最も小さい数を答えなさい。

計算用紙

4

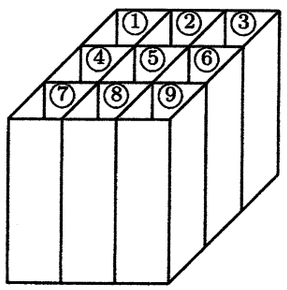

底面が正方形である直方体の容器 ①～⑨が，図のように 9 つ並べてあります。この容器は 特殊(とくしゅ) な材質で作られており，次の 3 つのルールをすべて満たしながら液体を容器間で移動させます。

1. 液体の入った容器は，面が接している容器が 空(から) ならば，その面から毎分 1 cm^3 の割合で空の容器に液体を流出させ，空でないならば流出させない。
2. 液体の流出は，容器が空になるまで行われ，流出中の容器に他の容器から液体は流入しない。
3. 液体が流入している容器は，流入が終わるまで他の容器に液体を流出させない。

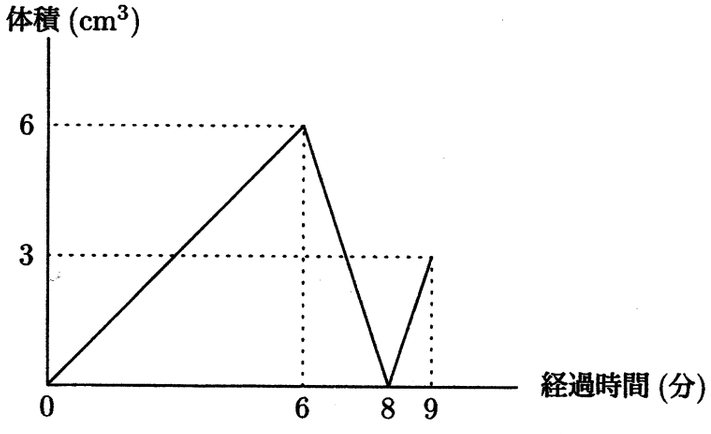

今，容器①にのみ液体が 12 cm^3 入っている状態から液体の移動の様子を観察しました。次のグラフは容器②の液体について，移動を始めてから 9 分後までの体積の推移を表しています。

(1) 8 分後，容器⑤に入っている液体の体積は何 cm^3 ですか。

(2) 9 分後，空の容器は何個ありますか。

(3) 空の容器が初めて 2 個になるのは何分何秒後ですか。

(4) 11 分後，容器⑤に入っている液体の体積は何 cm^3 ですか。

計算用紙

5

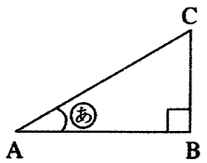

下の図のような直角三角形ABCでは，角㋐の大きさが定まると3辺の長さの比が定まります。

角㋐との位置関係によって定まる2辺の長さの比の値について考えます。右の表は角㋐が1°から20°までのときの，2辺の比の値を表したものです。ただし，表の中の比の値は，小数第5位で四捨五入をした値です。たとえば，角㋐が19°のときは

$\frac{BC}{AC}=0.3256$, $\frac{AB}{AC}=0.9455$, $\frac{BC}{AB}=0.3443$

と定まります。

この表を利用して次の各問いに答えなさい。ただし，問題文の中にある「光線」とは太さのないまっすぐ進む1本の光の線のことを表します。また，壁（かべ）の厚さについては考えないものとします。

角㋐の大きさ	$\frac{BC}{AC}$	$\frac{AB}{AC}$	$\frac{BC}{AB}$
1°	0.0175	0.9998	0.0175
2°	0.0349	0.9994	0.0349
3°	0.0523	0.9986	0.0524
4°	0.0698	0.9976	0.0699
5°	0.0872	0.9962	0.0875
6°	0.1045	0.9945	0.1051
7°	0.1219	0.9925	0.1228
8°	0.1392	0.9903	0.1405
9°	0.1564	0.9877	0.1584
10°	0.1736	0.9848	0.1763
11°	0.1908	0.9816	0.1944
12°	0.2079	0.9781	0.2126
13°	0.2250	0.9744	0.2309
14°	0.2419	0.9703	0.2493
15°	0.2588	0.9659	0.2679
16°	0.2756	0.9613	0.2867
17°	0.2924	0.9563	0.3057
18°	0.3090	0.9511	0.3249
19°	0.3256	0.9455	0.3443
20°	0.3420	0.9397	0.3640

(1)

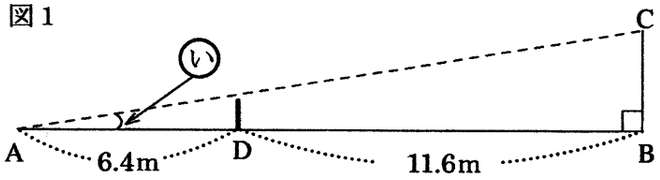

図1

図1は，AD= 6.4 m，BD= 11.6 m で，D地点には地面に垂直に立つ高さ1 m の壁がある様子を表しています。今，B地点の真上にある位置Cから，壁に当たらないように壁の向こう側の地面に向けて光線を放ちます。

①　位置Cが地面から3 m の高さにあるとき，次の問いに答えなさい。

(i)　位置Cから放たれた光線がA地点に届きました。光線は壁の上端（じょうたん）から何 m 上を通過しましたか。ただし，答えは小数で，小数第4位を四捨五入して小数第3位まで答えなさい。

(ii)　位置Cから放つ光線が壁の向こう側の地面に届く位置を，光線を放つ向きを少しずつ変えながら，A地点からD地点に向かって近づけていきました。光線が届く壁の向こう側の地面の位置で最もD地点に近い位置は，D地点から何 m かを答えなさい。

②　位置Cから放たれた光線がA地点に届いたとき，光線と地面が作る角㋑が10°でした。光線が放たれた位置Cの地面からの高さは何 m ですか。ただし，答えは小数で，小数第4位を四捨五入して小数第3位まで答えなさい。

(2)

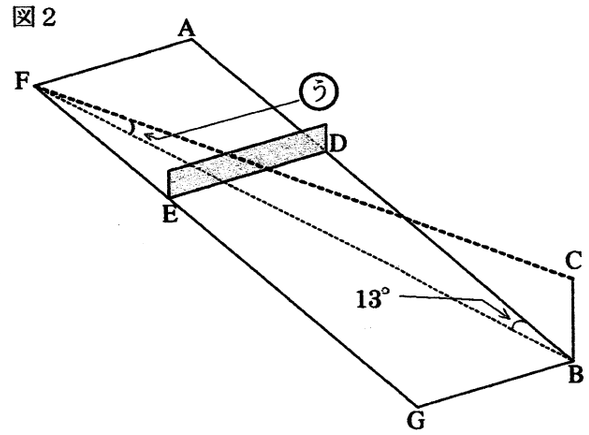

図2

図2の四角形ABGFは地面の上にある長方形です。また，AD = 6.4 m，BD = 11.6 m で，AFとDEは平行で，DE上には地面に垂直に立つ高さ1 m の壁があります。また，辺ABと対角線BFが作る角は13°です。B地点の真上にある地面からの高さが3 m である位置Cから，壁に当たらないように壁の向こう側の地面に向けて光線を放ちます。

①　地面の上にある長方形ADEF上で，光線が地面に届いた場所に色を塗（ぬ）りました。色が塗られた部分の面積は何 m^2 ですか。ただし，答えは小数で，小数第4位を四捨五入して小数第3位まで答えなさい。

②　長方形ABGF上の地点Fに光線が届いたとき，対角線BFと光線が作る角㋒は，□°より大きい角度になります。□に当てはまる最も大きい整数を答えなさい。